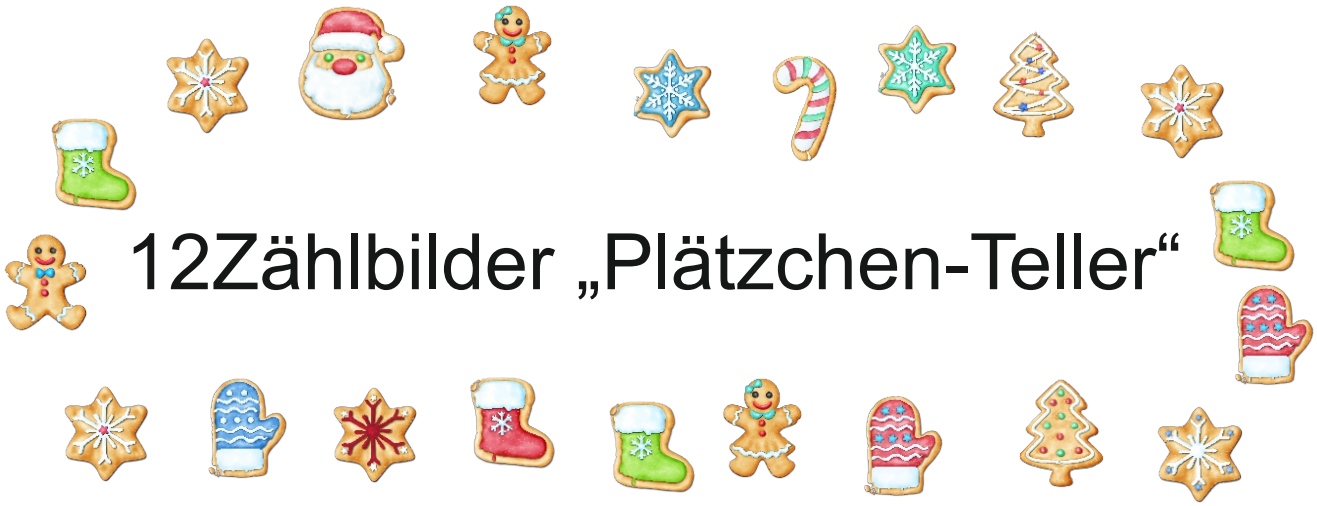

12Zählbilder „Plätzchen-Teller“

www.mathemonsterchen.de
Bilder: MiracleArtandDesign

1 Wie viele Plätzchen liegen auf dem Teller ?

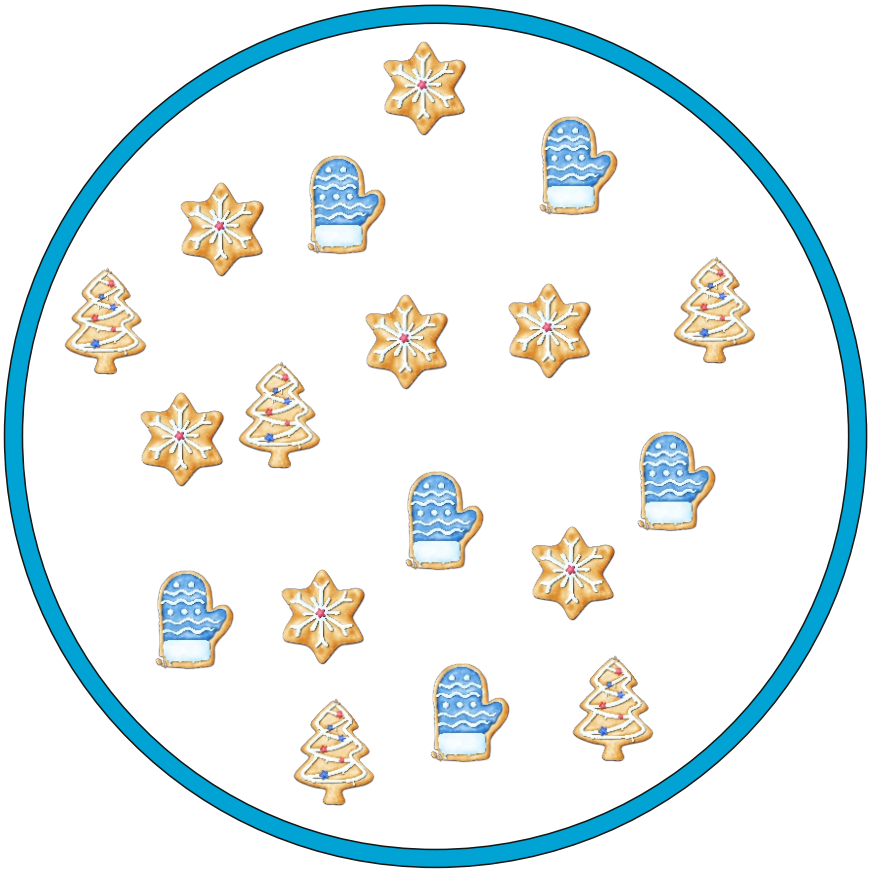

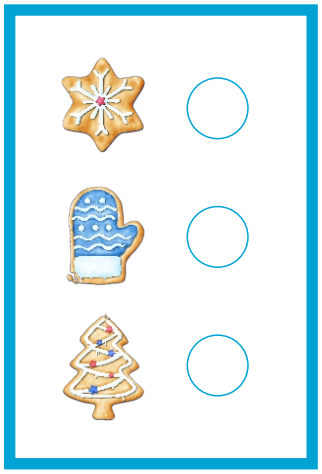

2 Wie viele Plätzchen liegen auf dem Teller ?

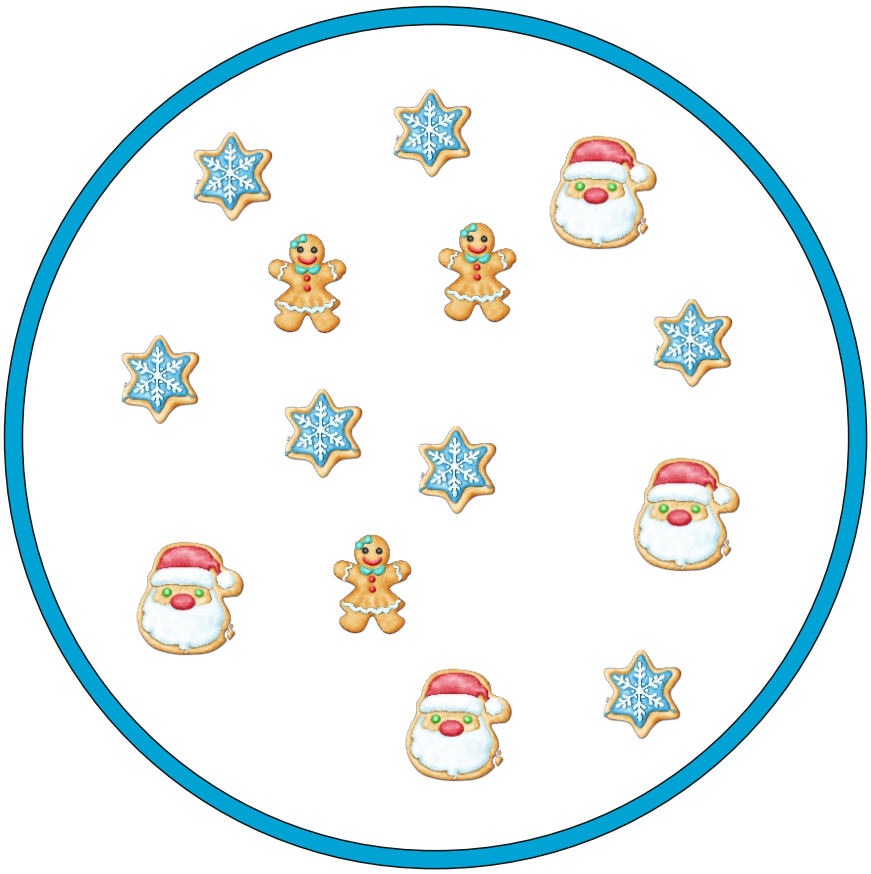

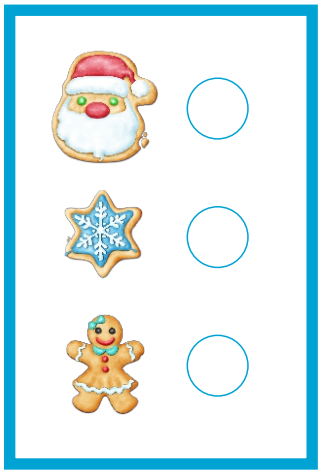

3 Wie viele Plätzchen liegen auf dem Teller ?

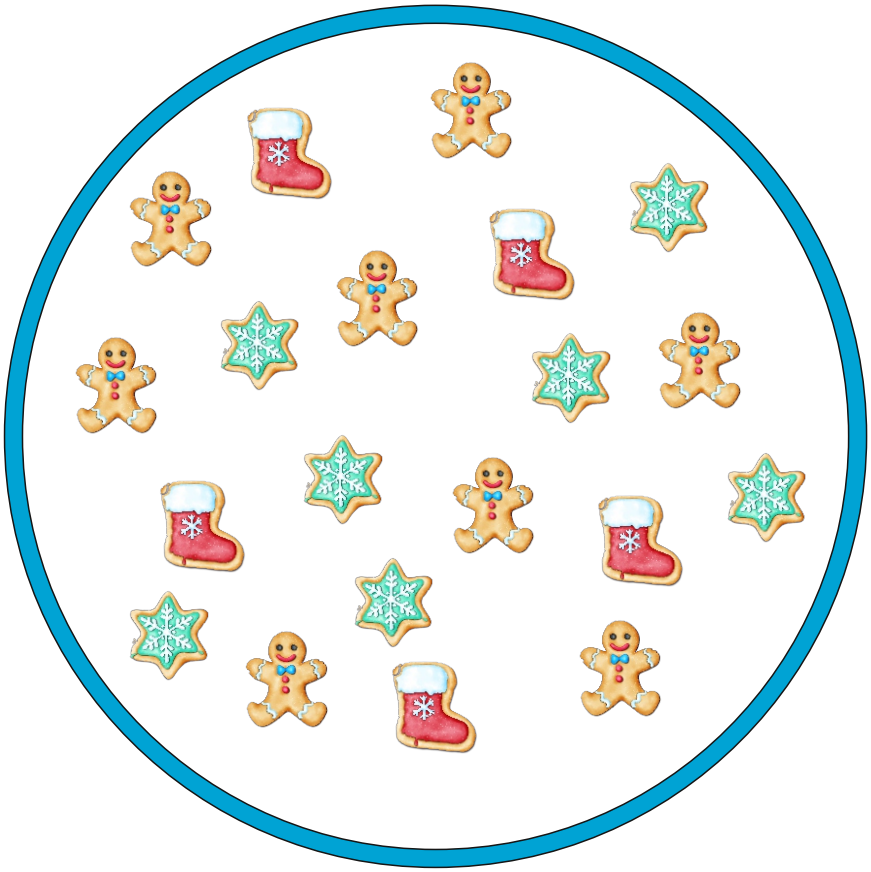

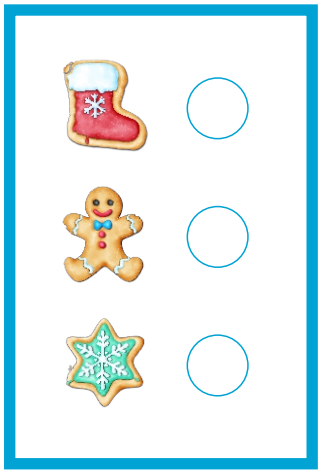

4 Wie viele Plätzchen liegen auf dem Teller ?

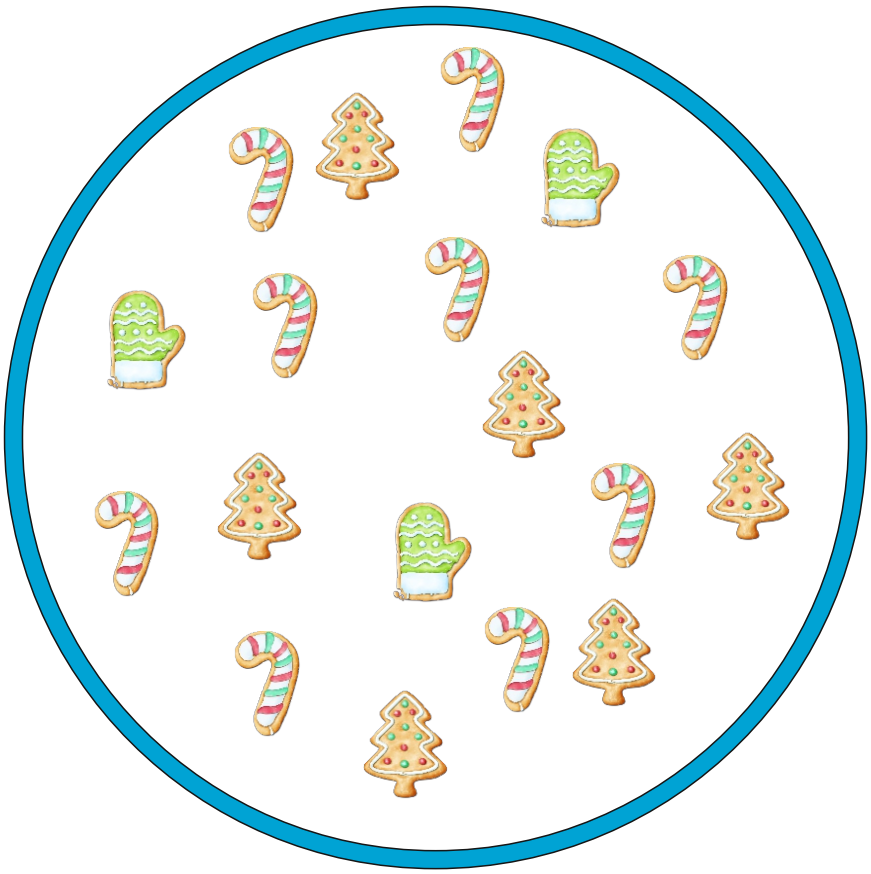

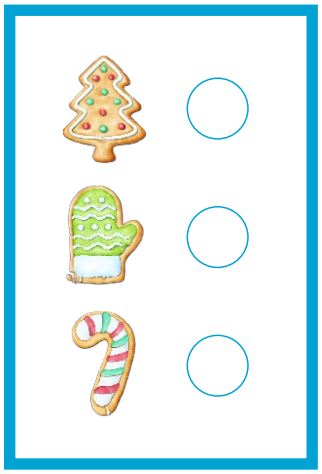

5 Wie viele Plätzchen liegen auf dem Teller ?

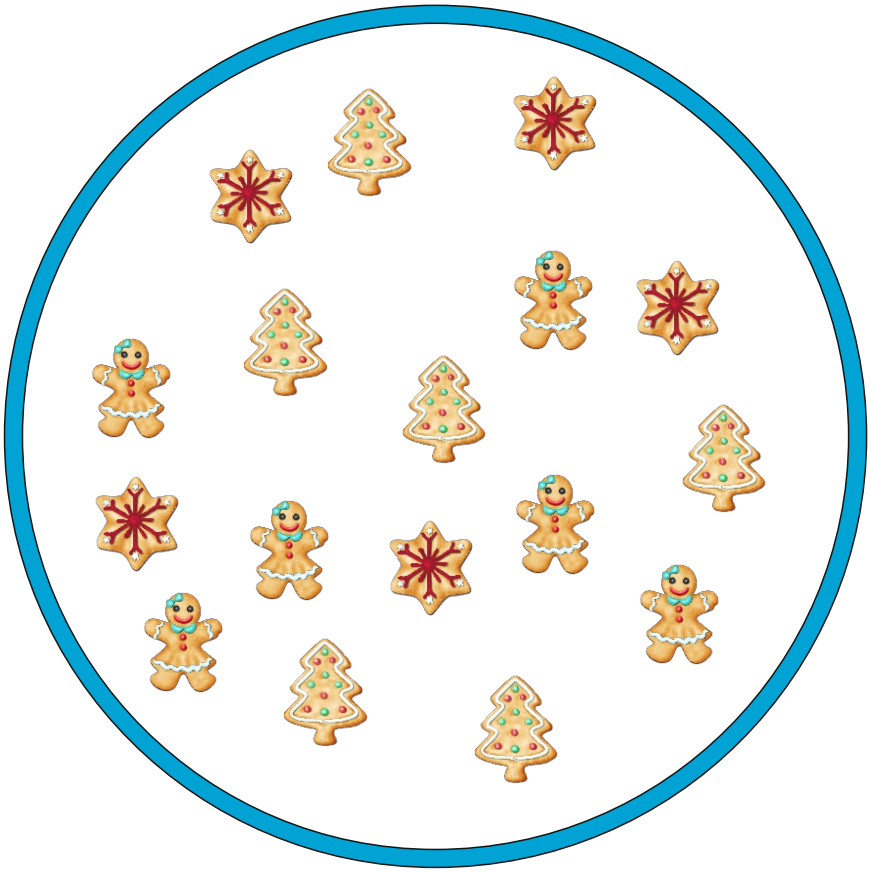

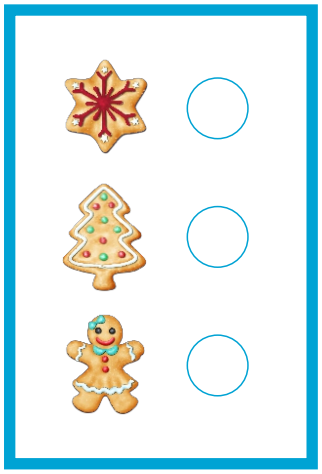

6 Wie viele Plätzchen liegen auf dem Teller ?

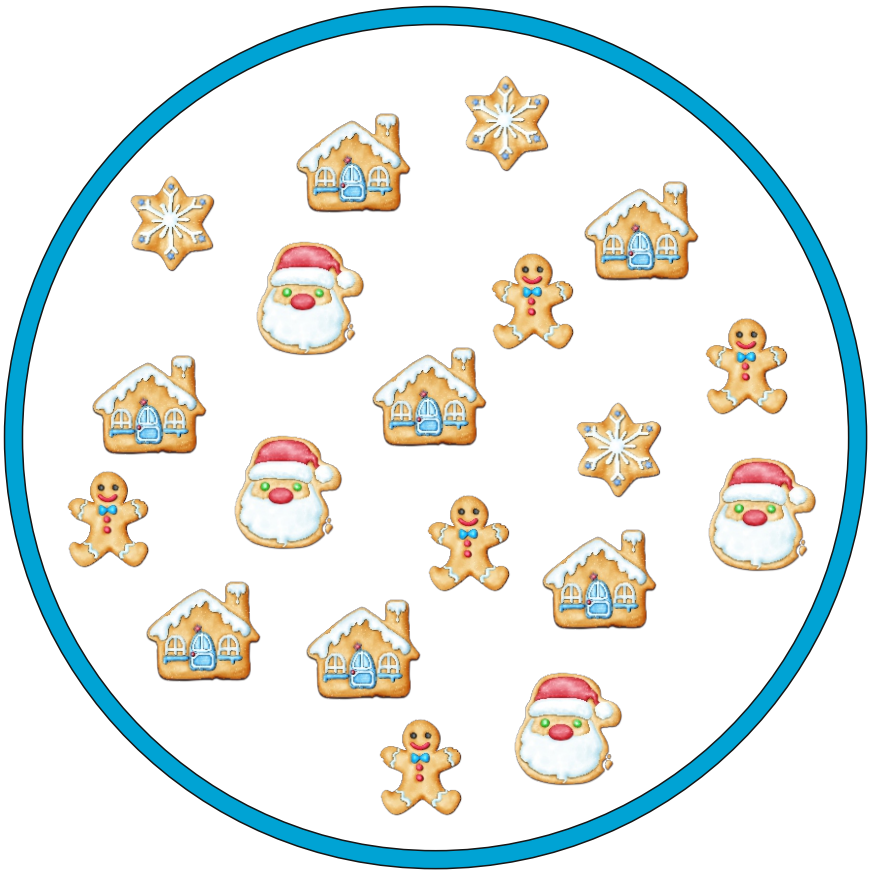

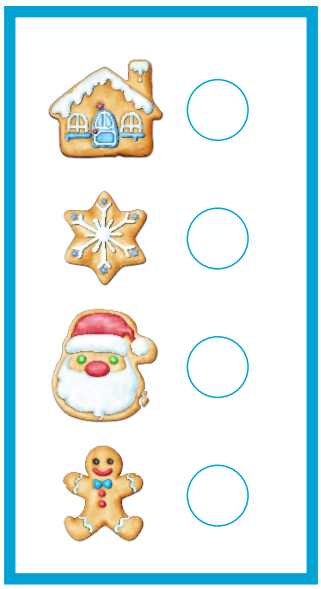

7 Wie viele Plätzchen liegen auf dem Teller ?

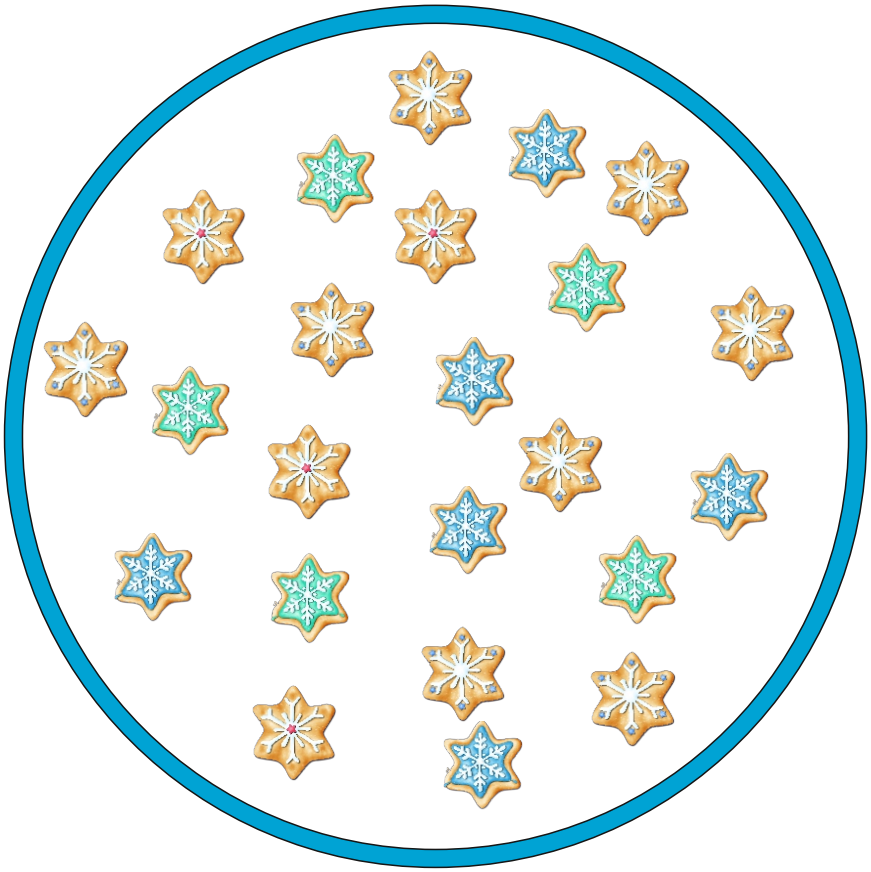

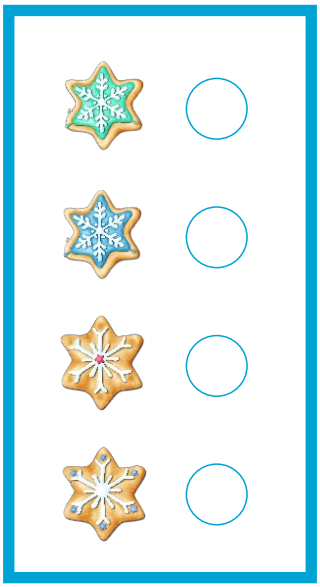

8 Wie viele Plätzchen liegen auf dem Teller ?

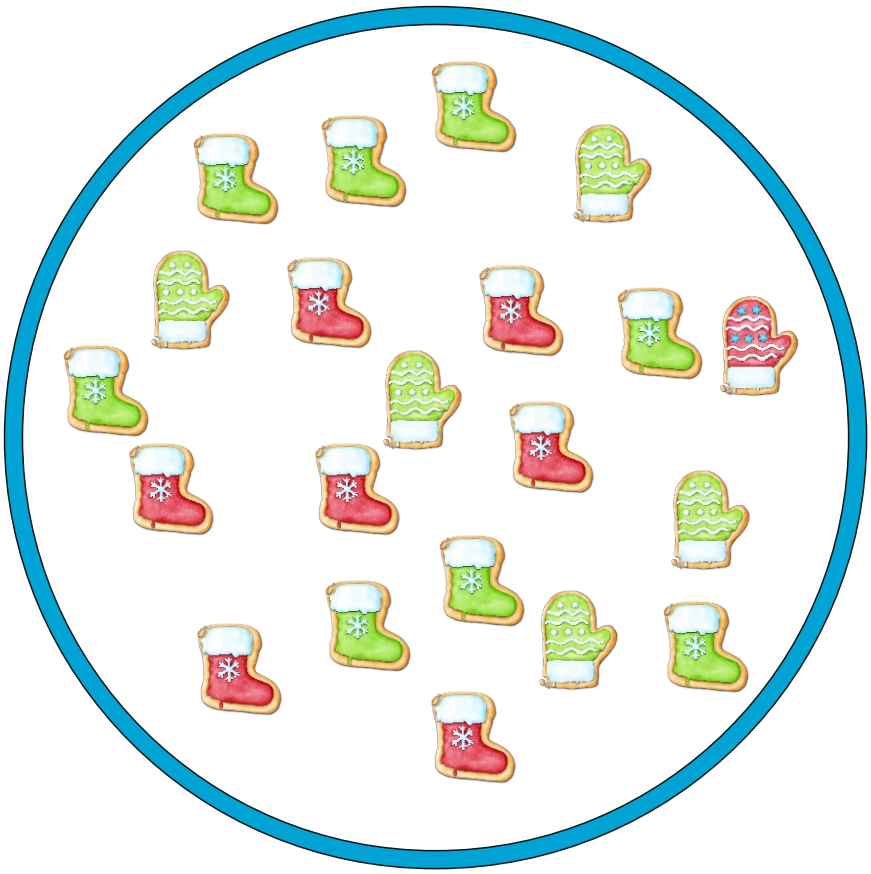

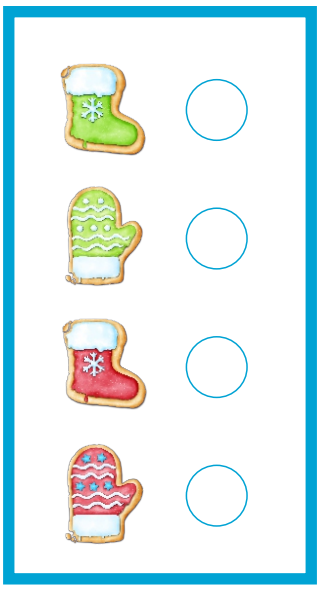

9 Wie viele Plätzchen liegen auf dem Teller ?

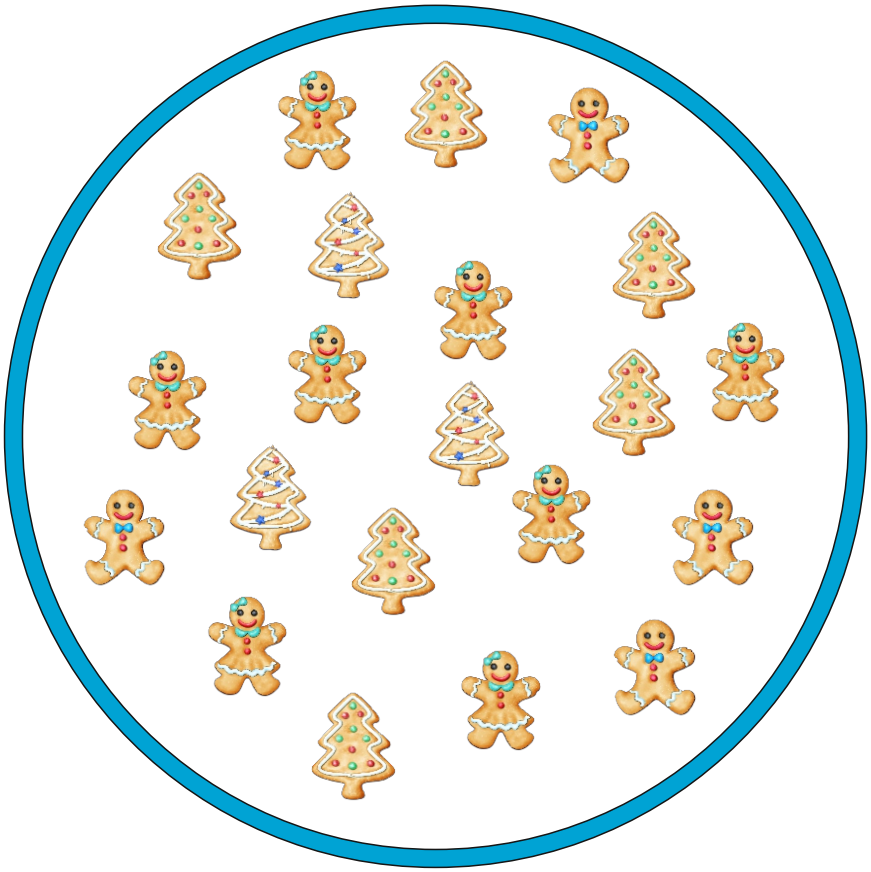

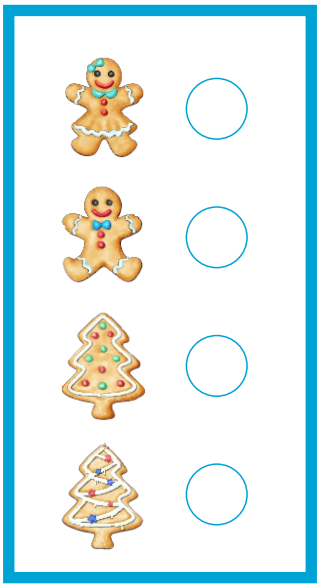

10 Wie viele Plätzchen liegen auf dem Teller ?

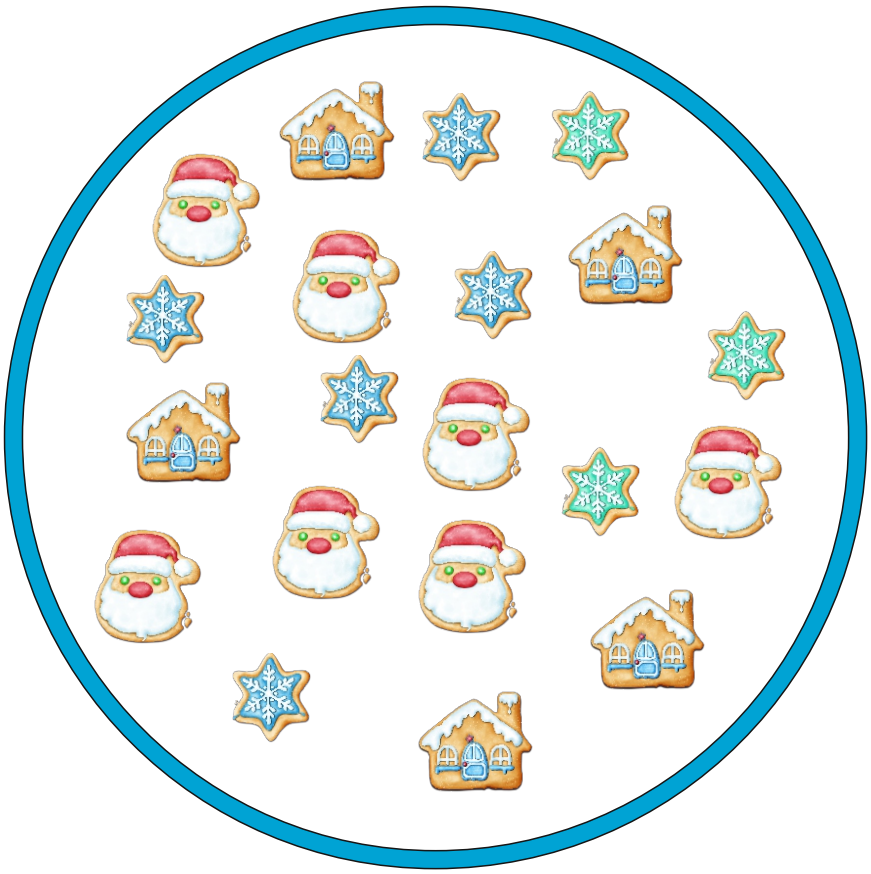

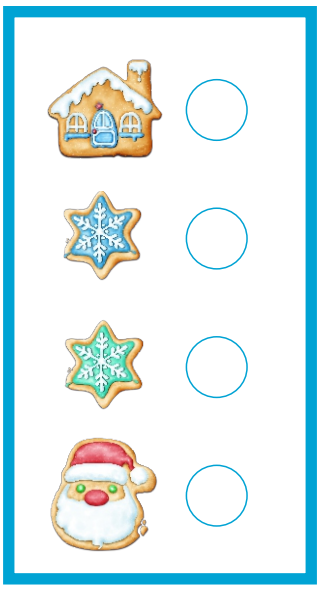

11 Wie viele Plätzchen liegen auf dem Teller ?

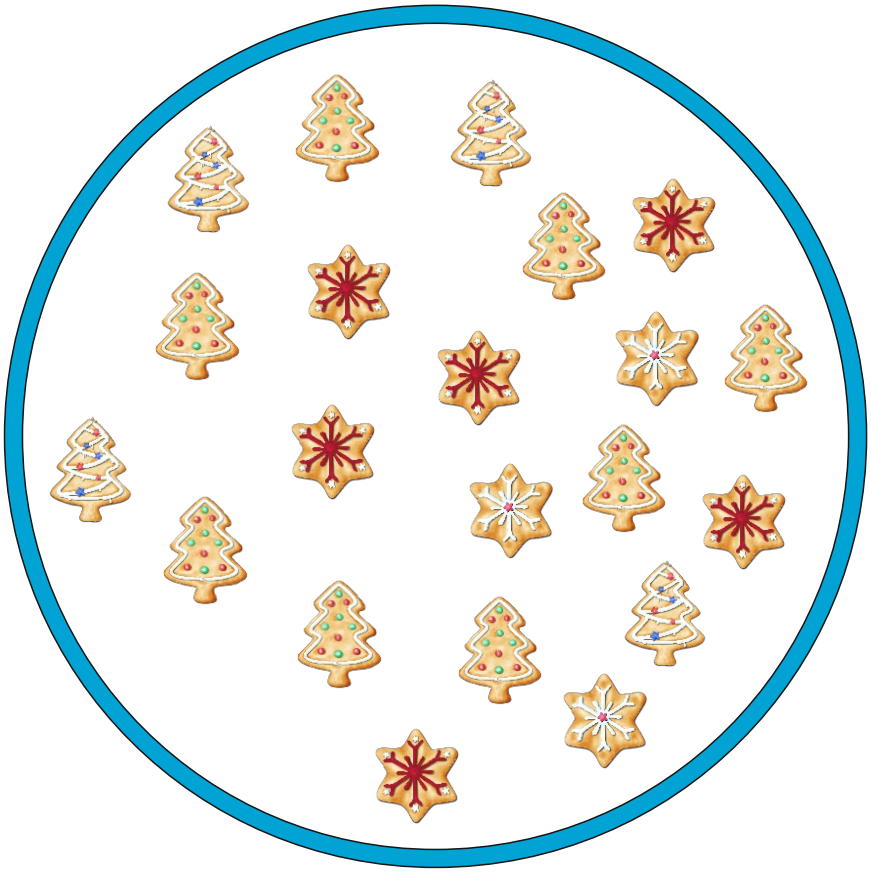

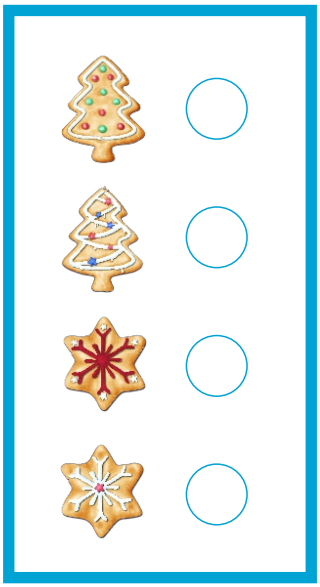

12 Wie viele Plätzchen liegen auf dem Teller ?

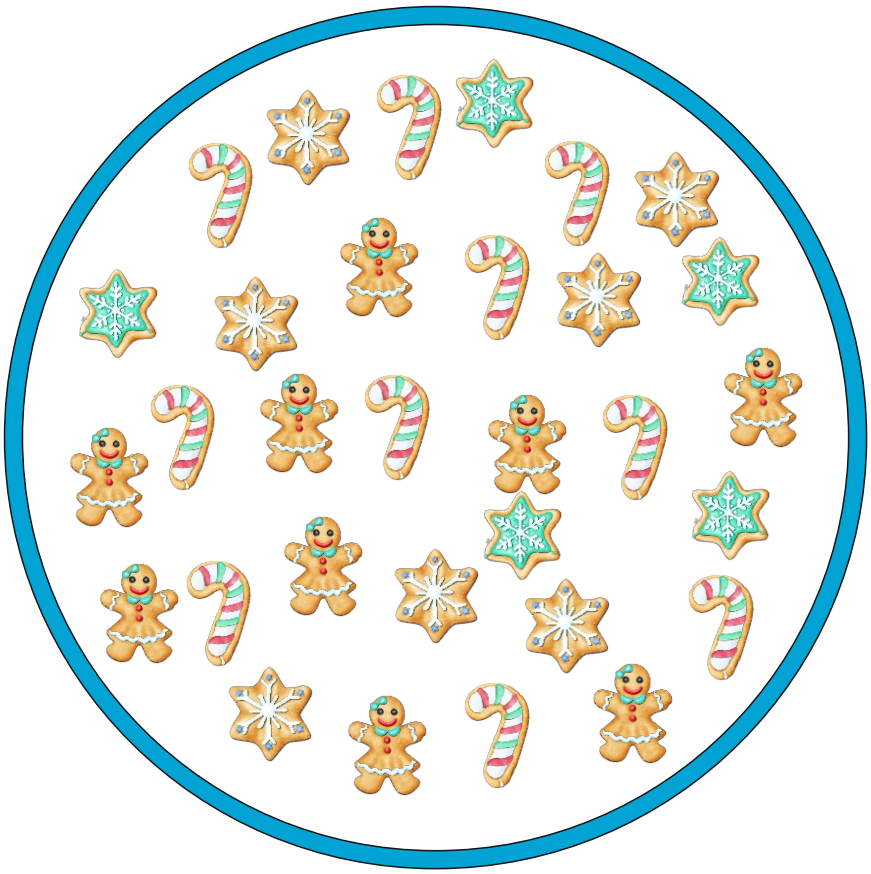

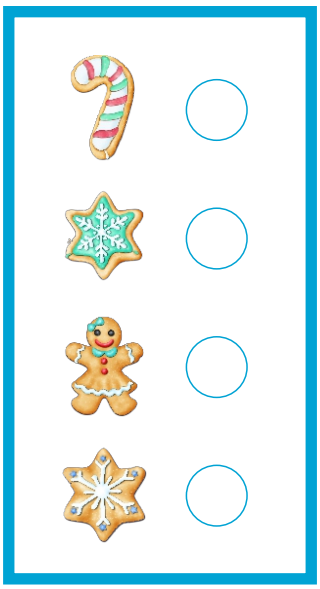

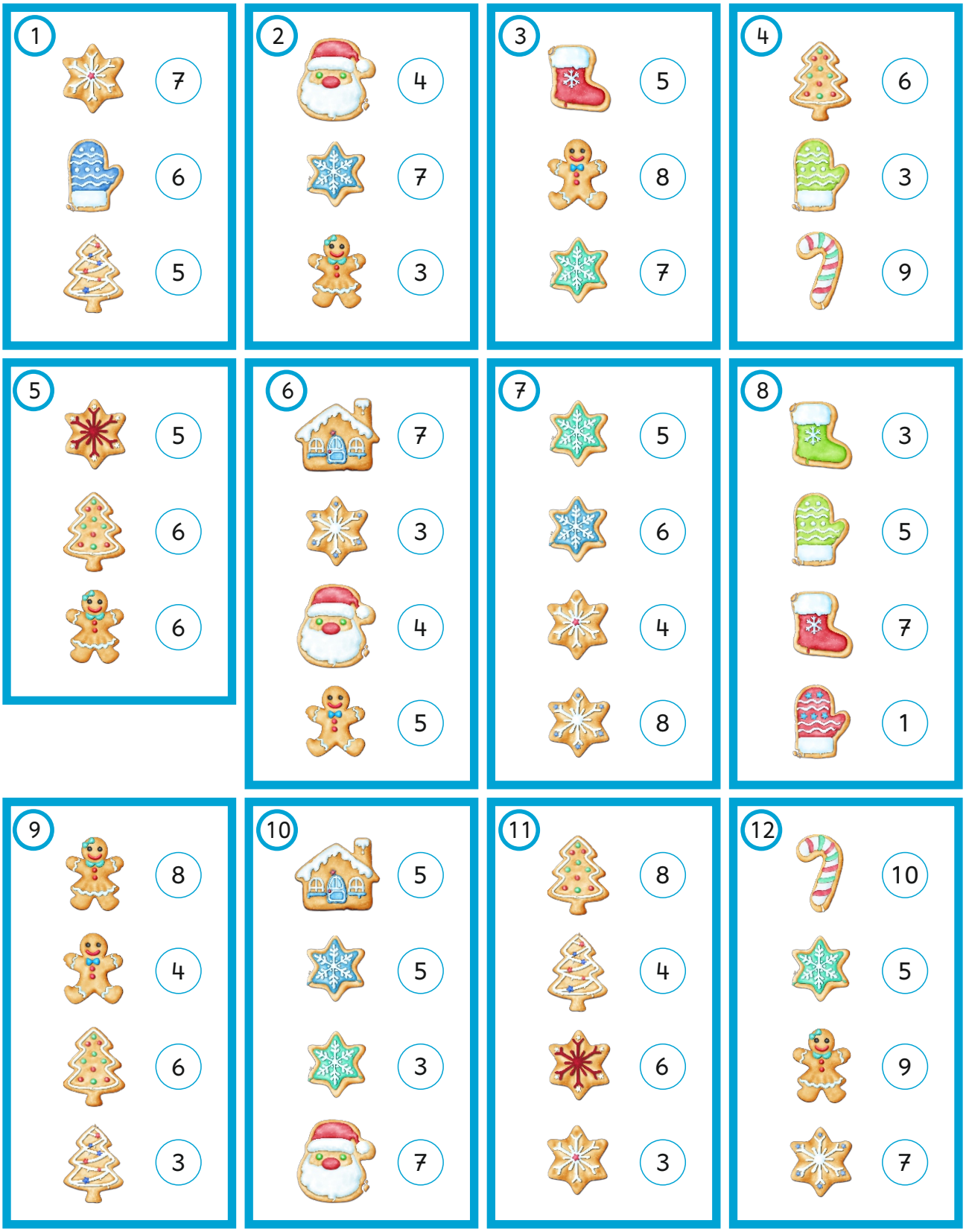
1
7
6
5
2
4
7
3
3
5
8
7
4
6
3
9
5
5
6
6
6
7
3
4
5
7
5
6
4
8
8
3
5
7
1
9
8
4
6
3
10
5
5
3
7
11
8
4
6
3
12
10
5
9
7